BİLGİSAYAR KULLANIMI KURSU
V.MODÜL SINAV SORULARI
ELEKTRONİK TABLOLAMA PROGRAMI

Ad- Soyad :

1)Excel dosyasının uzantısı nedir?
A) xlsx B)docx C)pptx D)jpgx

2) Excel'de kaydedilmemiş dosya adı nedir?
A)Belge B)Kitap C)Arşiv D)Dosya

3) Excel'de en altta bulunan Sayfa1, Sayfa2 vb.. sayfaların adı nedir?
A)Kağıt B)Dosya C)Defter D)Çalışma Sayfası

4) Eğer(B10<150;"ucuz";"pahalı") formülüne göre B10 hücresinde ne yazar ise ucuz olur?
A)170 B)160 C) 150 D)140

5) Formüller hangi işaret ile başlar?
A) = B) ? C) * D) /

6)Formüllerde =TOPLA(A1;A10) ile =TOPLA(A1:A10) yazımlarının farkı nedir?

7) Excel'in arka planına resim eklemek için hangi menü kullanılır?
A)Ekle > Sayfa Yapısı > Arkaplan
B) Giriş > Hücreler > Ekle
C) Sayfa Düzeni > Sayfa Yapısı > Arkaplan
D) Formüller > Gözcü Bölmesi

8) Aşağıdaki hangisi boş hücreleri sayan formüldür?
A)= BAĞ_DEĞ_SAY B) =BAĞ_DEĞ_DOLU_SAY
C)=EĞERSAY D)=BOŞLUKSAY

9) 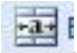 Yandaki butonun adı nedir?
A)Hücre içinde ortala
B)Sayfa içinde ortala
C) Hücreleri birleştir ve ortala
D) Çalışma Kitabı içinde ortala

10) =ORTALAMA(A3:A5) formülünün açılımı aşağıdakilerden hangisidir?
A) =(A3+A5)/2
B) =(A3+A4+A5)/3
C)=A3+A4+A5
D)=A3+A5

	A	B	C
1	İsim	Not	
2	Ayşe	67	
3	Fatma	89	
4	Ali	100	
5	Veli	47	
6	Mehmet	58	
7			

11) En yüksek not ?

12) En düşük not ?

	A	B	C	D	E
1	Adı	Vize	Final	Ortalama	Durum
2	Abdullah ULUTÜRK	90	87		
3	Selçuk SERT	75	80		
4	Vize'nin %40	Durum	45'ten büyükse		Geçtin
5	Final'in %60		45'ten küçükse		Kaldın

13) Yukarıdaki tabloya göre Abdullah'ın Ortalaması veren formülü yazınız?

14)Yukarıdaki tabloya göre Adbullah'ın Durumunu veren formülü yazınız ?

15) Yazdığınız formülden sonra hücrenin içinde ##### işareti görünüyorsa bu hata nedir?
A) Formül var olmayan hücreyi arıyor
B) Formülün sonucu hücreye sığmıyor
C) Formül bir hücreyi sıfıra bölmeye çalışıyor
D) Sayı olması gereken yerde metin olduğunu söylüyor

16) A1 hücresinin içindeki veriyi aynı sayfadaki D6 hücresine yazdırmak için kullanacağımız formül aşağıdakilerden hangisidir?
A)=A1
B)=D6
C)=A1!D6
D)=D6&"D6"

17) 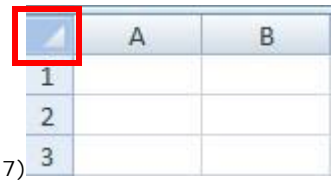

Şekilde gösterilen yere ne yapmak için tıklanır?
A)Tüm satırları seçmek
B)Tüm sütunları seçmek
D)Tüm satır ve sütunları seçmek
E)A1 hücresini seçmek

18) =YAZIM.DÜZENİ(A1) formülünün görevi nedir?
A) A1 deki yazıları büyük harfe çevirir
B) A1 deki yazıları sadece ilk harflerini büyük yapar
C) A1 deki yazıları küçükleri büyük, büyükleri küçük harf yapar
D) A1 deki yazıları küçük harfe çevirir

19) 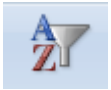 simgesinin görevi nedir?
A)Yazıyı renkli yapar
B)Hücreleri renkli yapar
C) Verileri sıralar veya filtre uygular.
D) Hücreleri sıkıştırır

20) Aşağıdakilerden hangisi Excel programının simgesidir?

A) 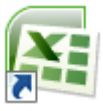 B) 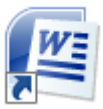 C) 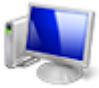 D) 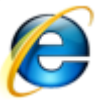

CEVAP ANAHTARI

1. A
2. B
3. D
4. D
5. A
6. –
7. C
8. D
9. C
10. B
11. -
12. -
13. -
14. -
15. -
16. A
17. D
18. B
19. C
20. A